2. von links nach rechts: 70°; 90°; 30°; 140°

3. a) spitzer Winkel; 25° b) rechter Winkel; 90°

c) stumpfer Winkel; 143°

AH S. 26

1. a)

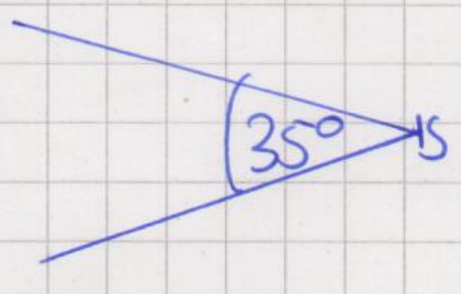

b)

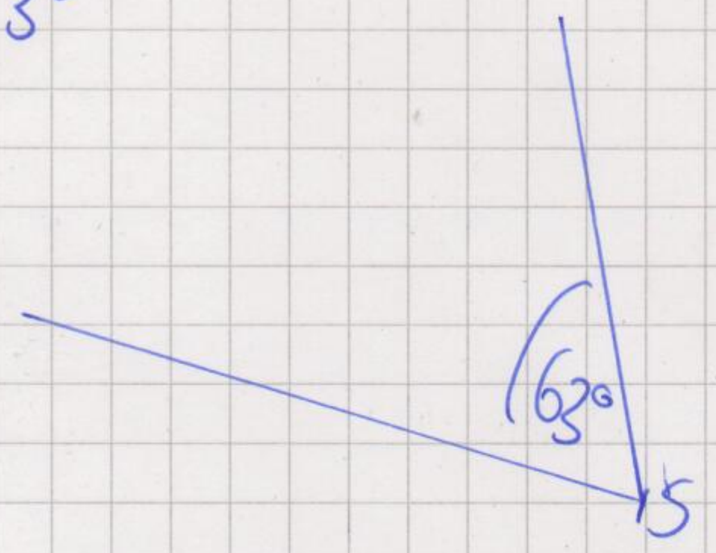

c)

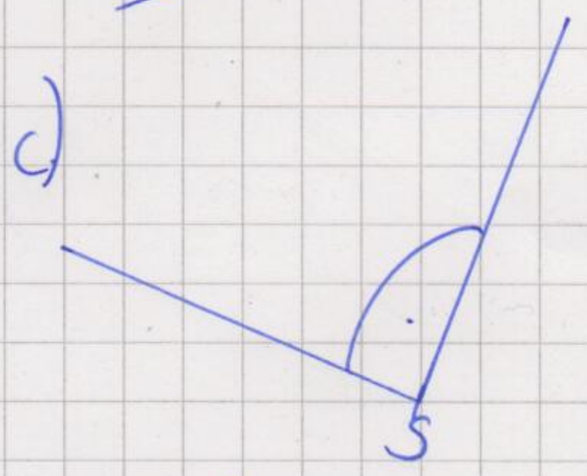

d)

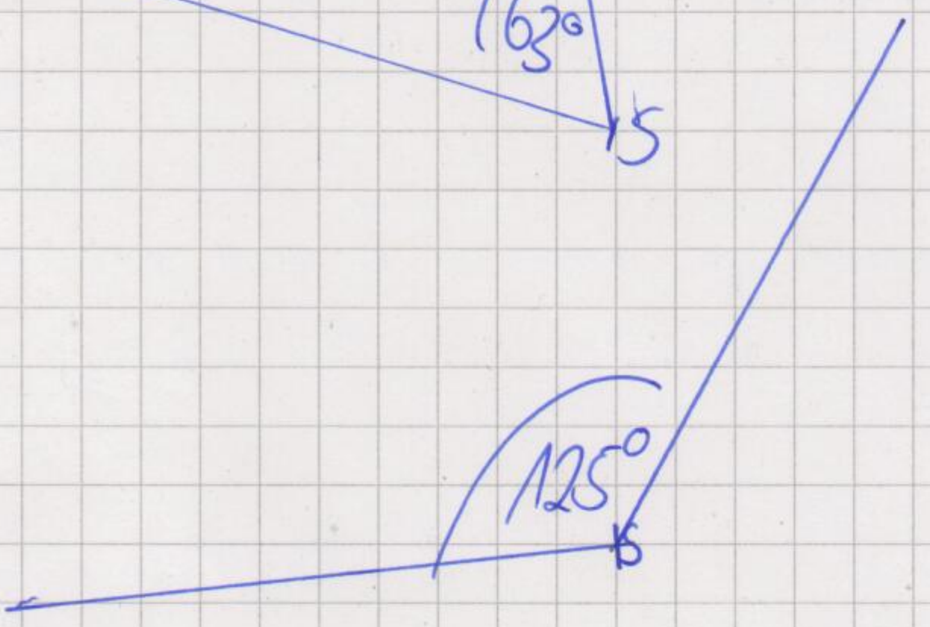

2. Tom leuchtet den Igel an.

AH S. 27

1. Schmetterling: vertikale Spiegelachse
Marienkäfer: " "
Krebs: keine "
Auto: " "
Schiff: vertikale "
Ballon: " "
Sechseck: 6 Spiegelachsen
Viereck: vertikale Spiegelachse
Kreuz: 4 Spiegelachsen

2. Vergleiche, indem Du einen Spiegel oder ein Handy an die rote Spiegelachse stellst.

Zu 4.) und 5.)

Diese Aufgaben kontrollieren wir im Unterricht.